Vyznač šipkami, zda se magnety přitahují, nebo odpuzují:

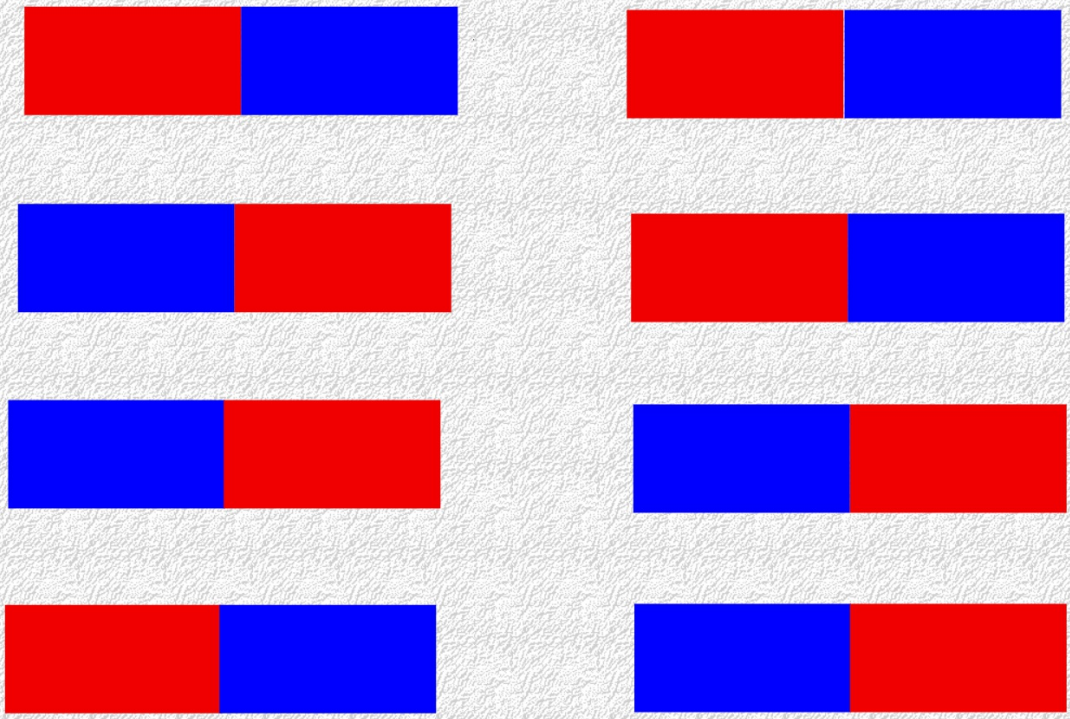

**Vybarvi póly magnetů tak, aby platily naznačené šipky:**

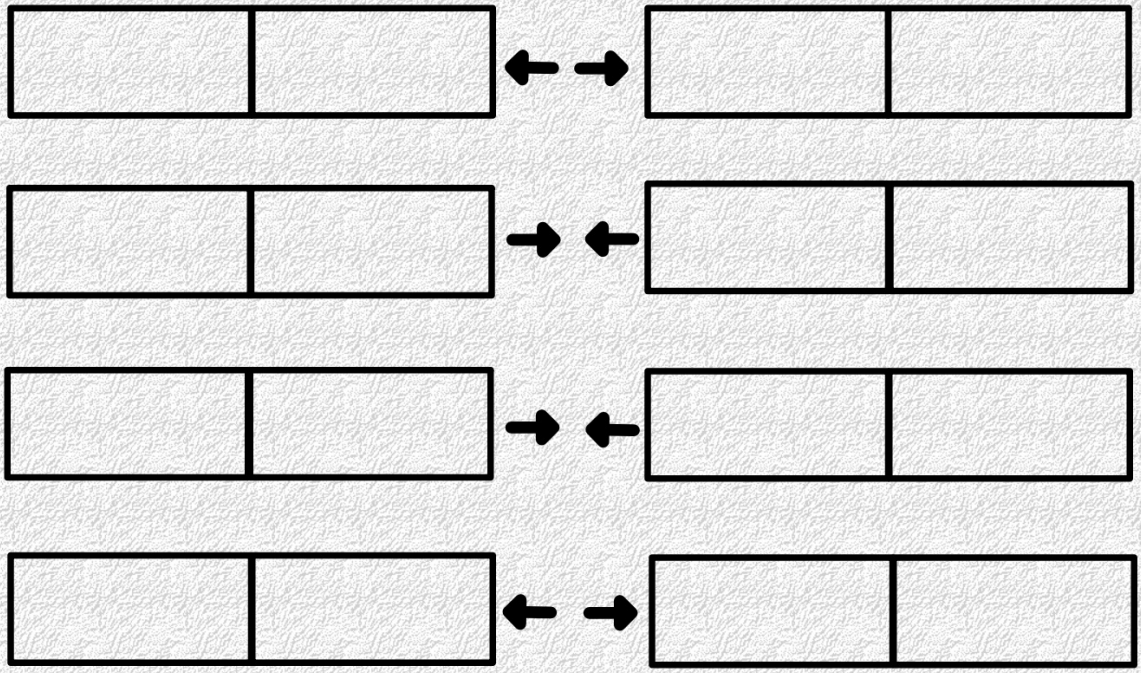

# Magnetické pole

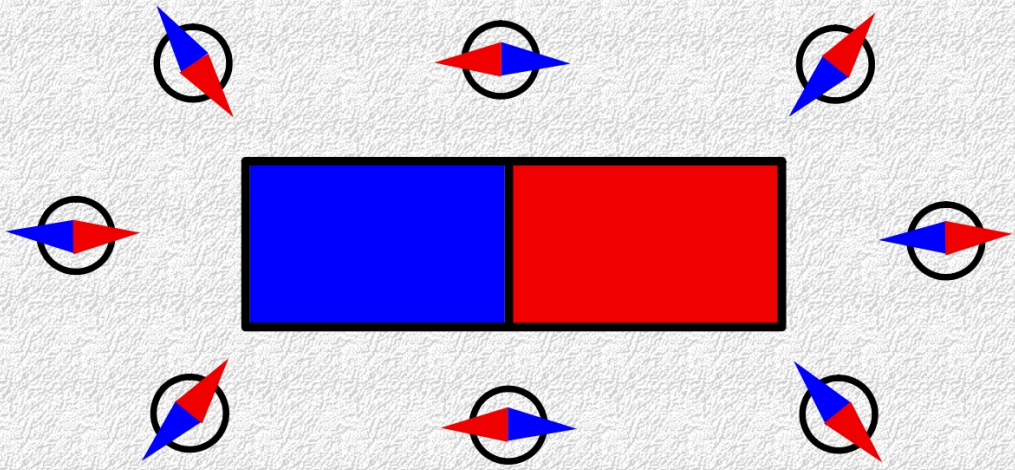

- je v okolí magnetů
- projevuje se silovým působením na jiné magnety nebo na předměty z feromagnetických látek
- účinky slábnou se vzdáleností od magnetu

# Indukční čáry magnetického pole

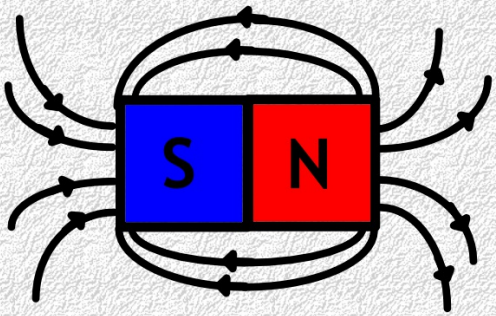

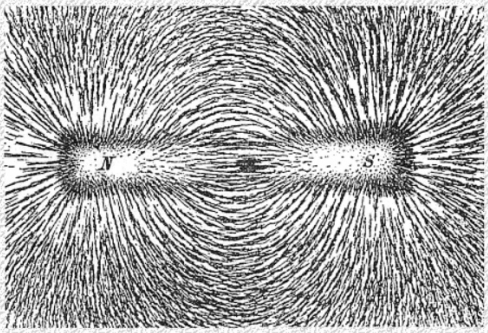

- jsou myšlené čáry, kterými znázorňujeme silové působení magnetického pole